Perspective centrale

Dürer fin XVIème

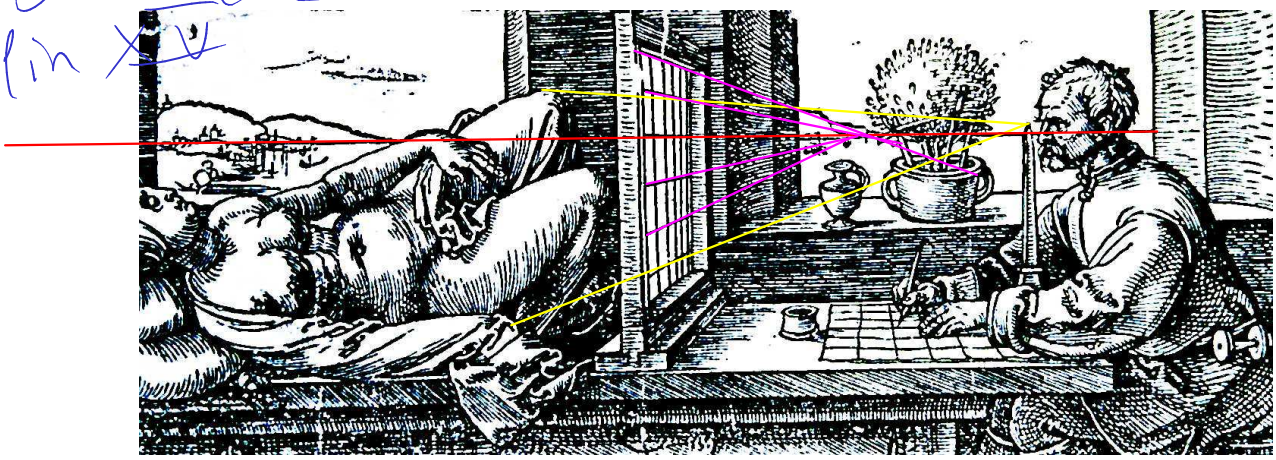

Raphaël

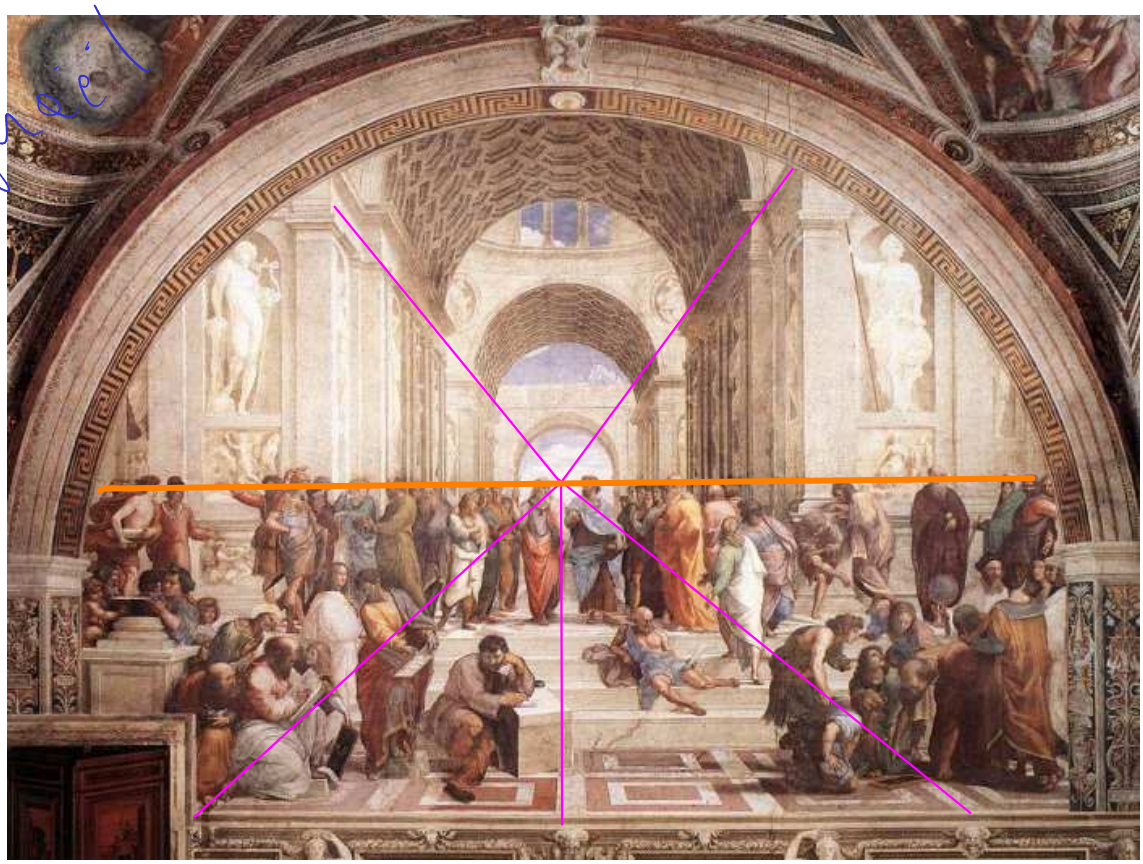

l'école d'Athènes

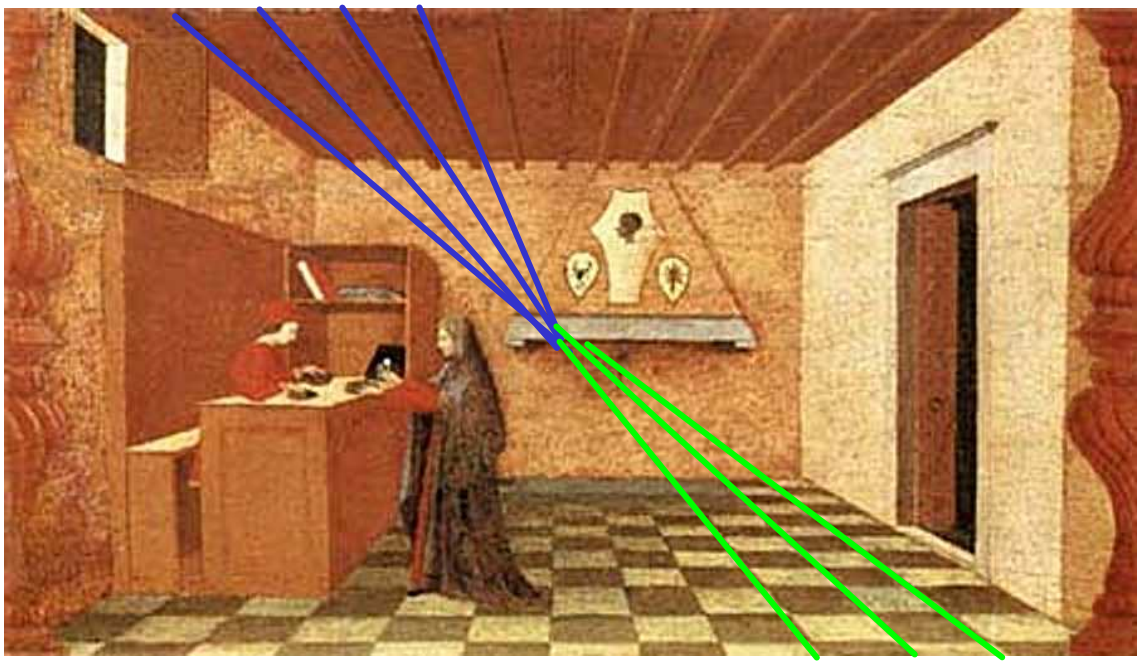

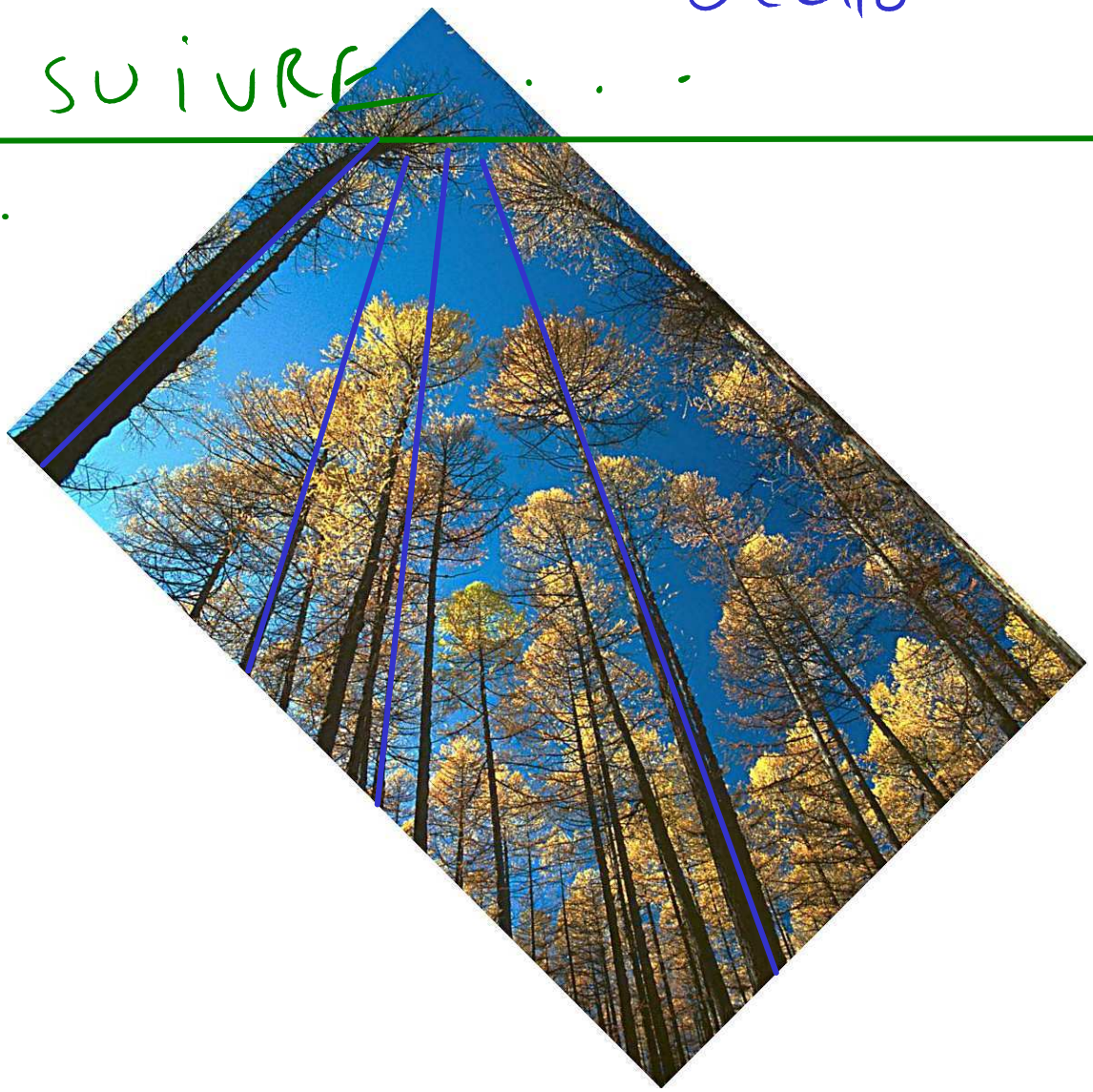

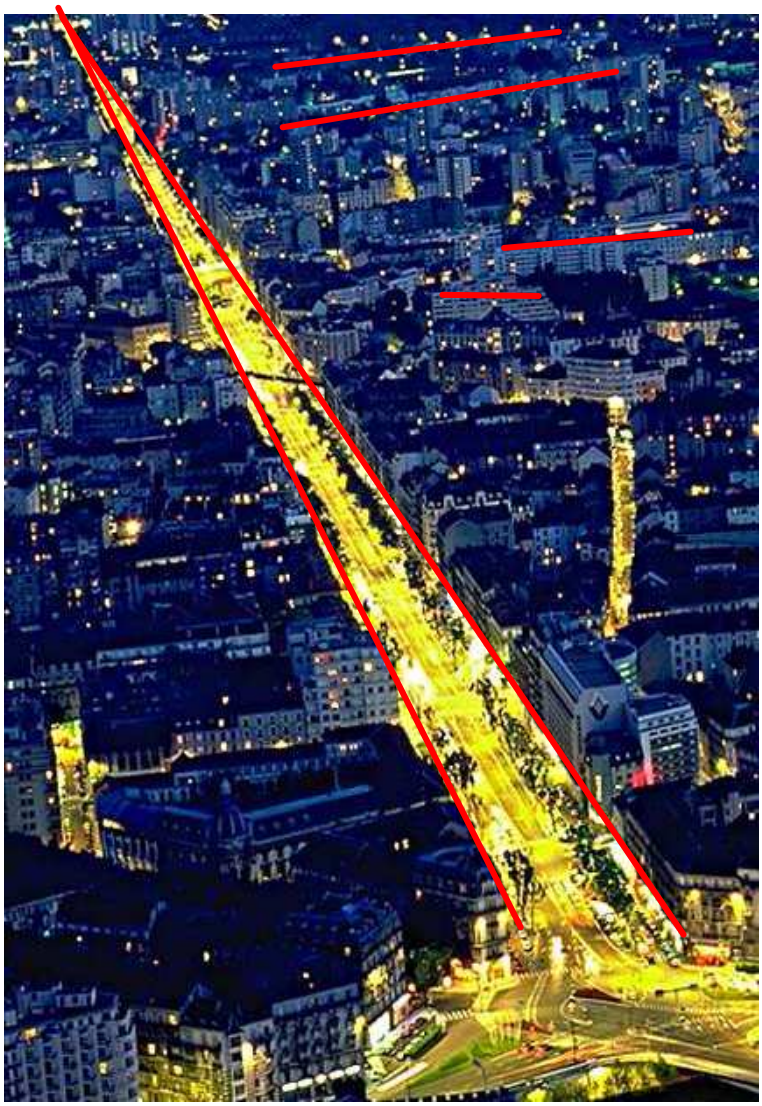

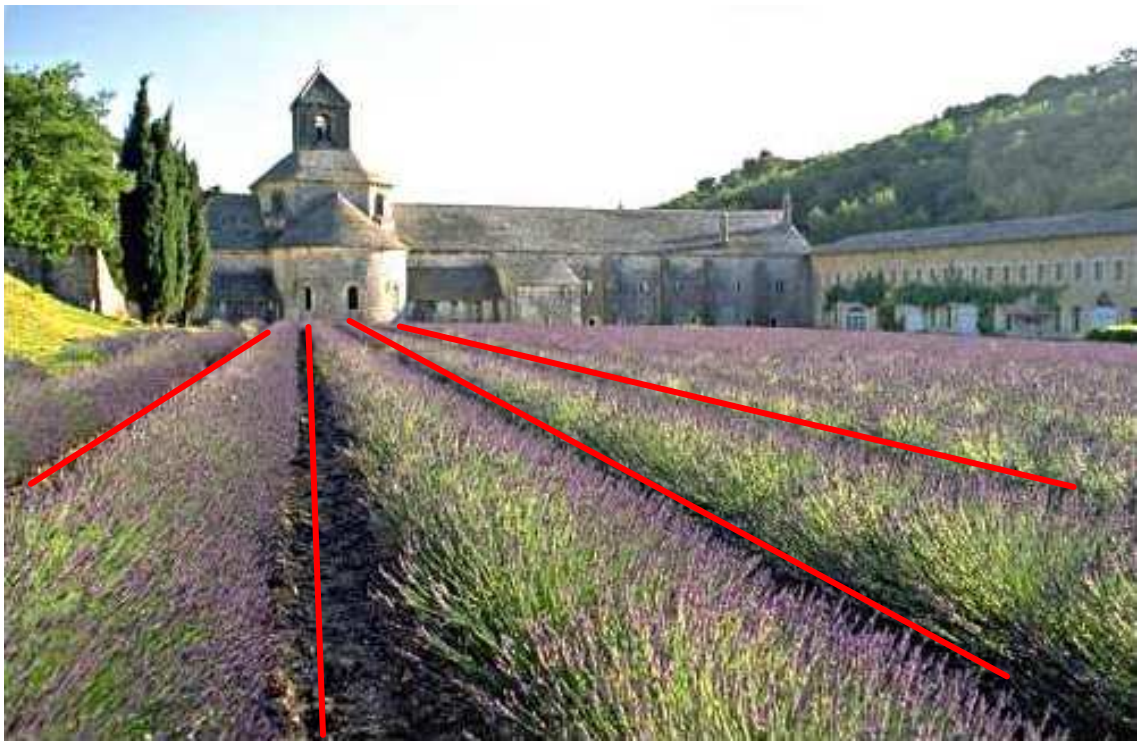

Ucello

À suivre . . .

Exercice 1 : erreurs d'apprentis architectes

Une des épreuves proposées aux candidats pour un emploi dans un cabinet d'architecture avait l'intitulé suivant : « Représenter, en perspective centrale, un carrelage 4 carreaux par 4 carreaux ».

Les dessins des quatre candidats, numérotés de 1 à 4, sont reproduits ci-dessous. Les appréciations qui leur ont été attribuées par le jury sont, dans le désordre, les phrases a, b, c et d ci-dessous :

a) On demandait un dessin en perspective centrale !

b) Où est le point de fuite principal ?

c) Bien.

d) Erreur : le centre du carrelage est mal placé.

En complétant les dessins des candidats par des traits de construction, associer à chacun d'eux l'appréciation a, b, c ou d qui lui correspond.

(h)

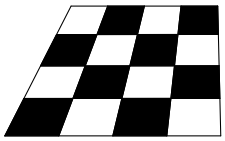

Dessin 1

(h)

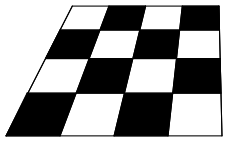

Dessin 2

(h)

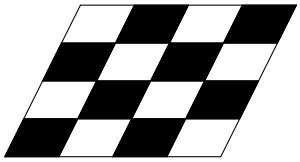

Dessin 3

(h)

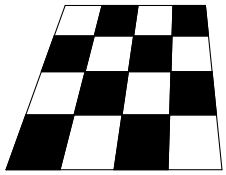

Dessin 4